Fisica Generale 1 per Ingegneria Meccanica

Compito del 29/ 06/ 23

Esercizio 1

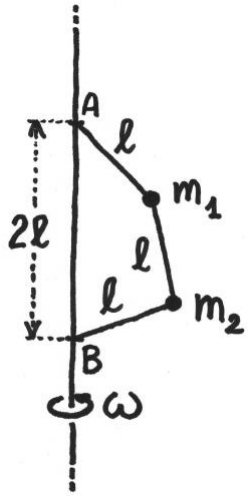

Si abbia un asse verticale libero di ruotare su se stesso. Al punto A dell'asse è fissata una corda di lunghezza l che è collegata all'altra estremità ad una massa puntiforme m_1. Al punto B dell'asse, posto a distanza 2l al di sotto di A, è fissata un'altra corda di lunghezza l che è collegata all'altra estremità ad una massa puntiforme m_2. Le due masse sono collegate tra loro da un'ulteriore corda, anch'essa di lunghezza l.

L'asse verticale, insieme a tutto il sistema di corde e masse, viene posto in rotazione con velocità angolare costante ω. Trovare il valore di ω per il quale la corda che lega m_1 ed m_2 sia tesa e disposta esattamente in verticale durante la rotazione. Perché la soluzione esista, quale delle due masse deve essere necessariamente maggiore dell'altra?

Esercizio 2

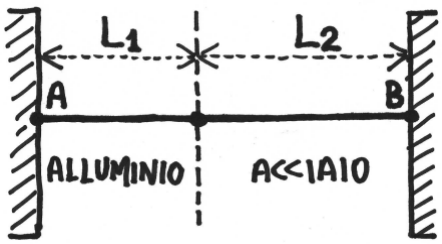

Si abbia una corda tesa tra due punti fissi A e B. La corda è composta da un tratto di Alluminio (densità ρ_{Al}=2,6 10^3 Kg/m^3) di lunghezza L_1=60,0 cm giunto ad un tratto di Acciaio (densità ρ_{Ac}=7,8 10^3 Kg/m^3) di lunghezza L_2=86,6 cm. La corda ha una sezione trasversale uniforme s di 1,00 10^{-2} cm^2 ed è tesa con tensione T=98,1 N. Nella corda possono essere generate delle onde trasversali mediante una sorgente esterna di frequenza variabile.

a) Trovare la frequenza di eccitazione più bassa per la quale le onde stazionarie hanno un nodo coincidente con la giuntura della corda.
b) Quanti nodi in totale si osservano nelle oscillazioni della corda a questa frequenza?

Esercizio 3

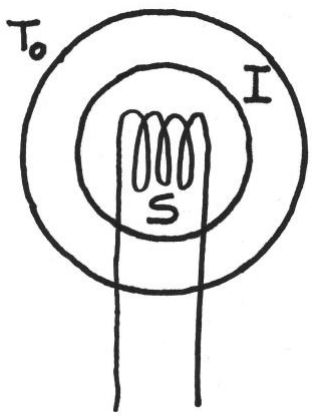

Una sfera di metallo S avente capacità termica C=2400 J/K può essere riscaldata da una resistenza elettrica ed è rivestita da uno strato di materiale isolante I a bassa conducibilità termica. La temperatura dell'ambiente esterno vale T_0=25 °C. Quando la resistenza è alimentata essa consuma una potenza elettrica P=400 W e dopo un tempo sufficientemente lungo la sfera si porta ad una temperatura di equilibrio T_1=575 °C. In tali condizioni, in un certo istante la resistenza viene spenta.

a) Quanto tempo impiega la sfera a raffreddarsi fino ad una temperatura 1/2 (T_1+T_0)?

b) Qual è la variazione dell'entropia dell'universo durante tale raffreddamento?